Classi IIA eIIB scuola Gino Bellini

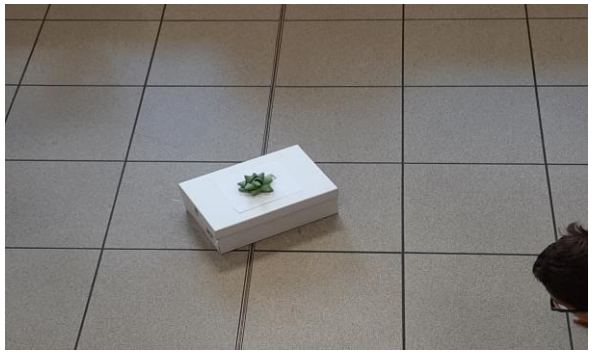

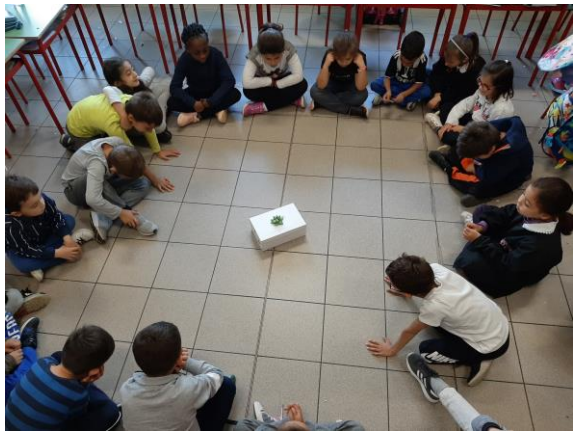

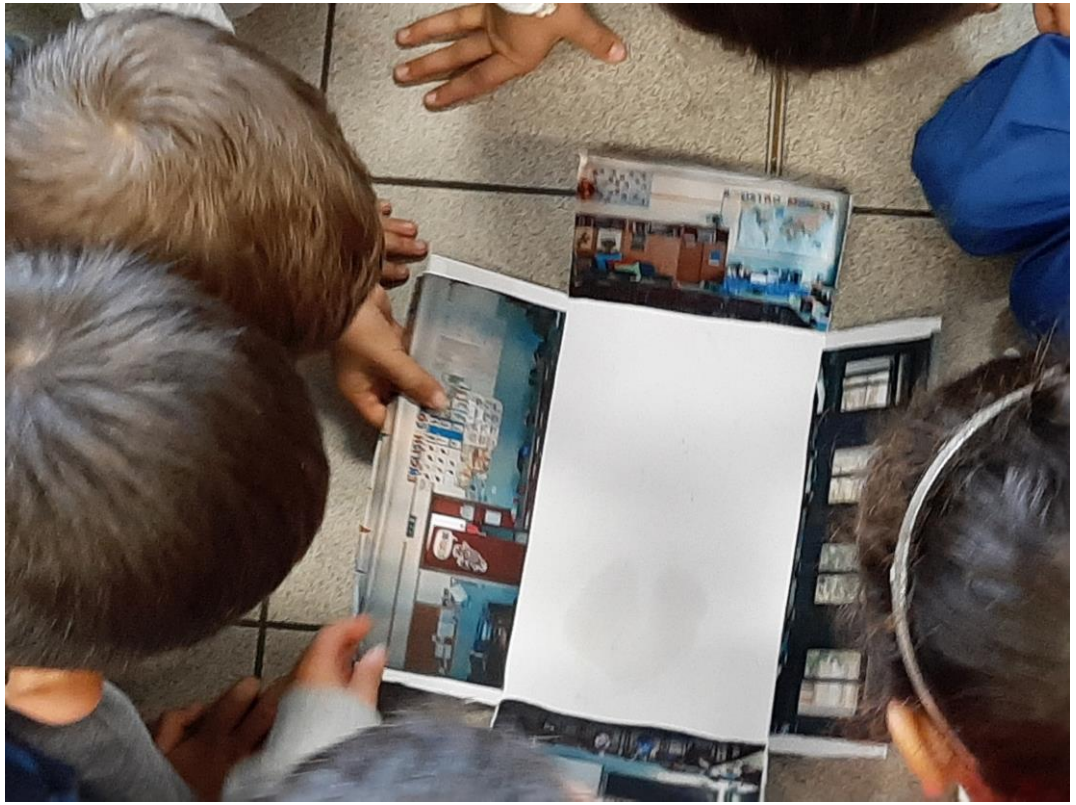

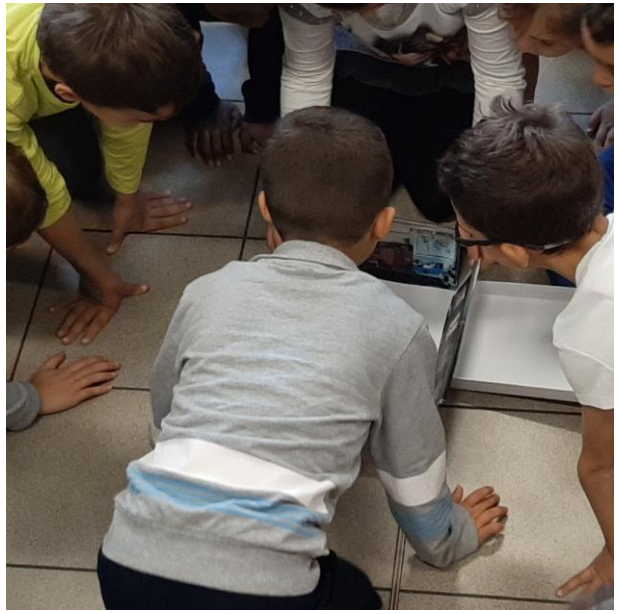

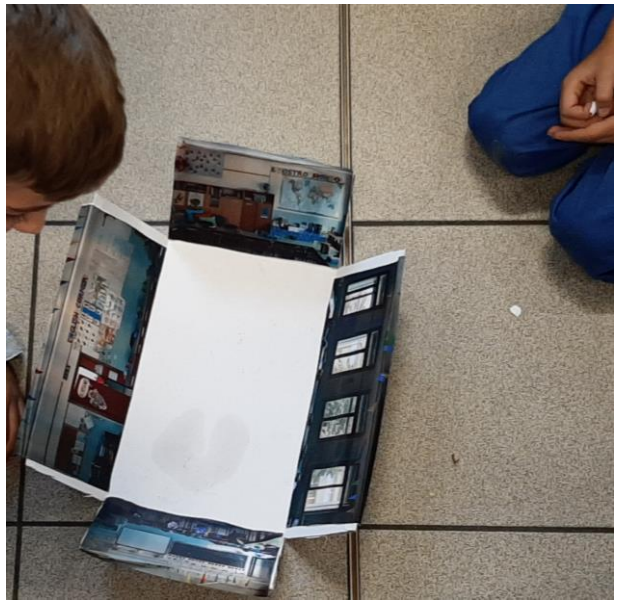

- Visione frontale delle pareti dell’aula

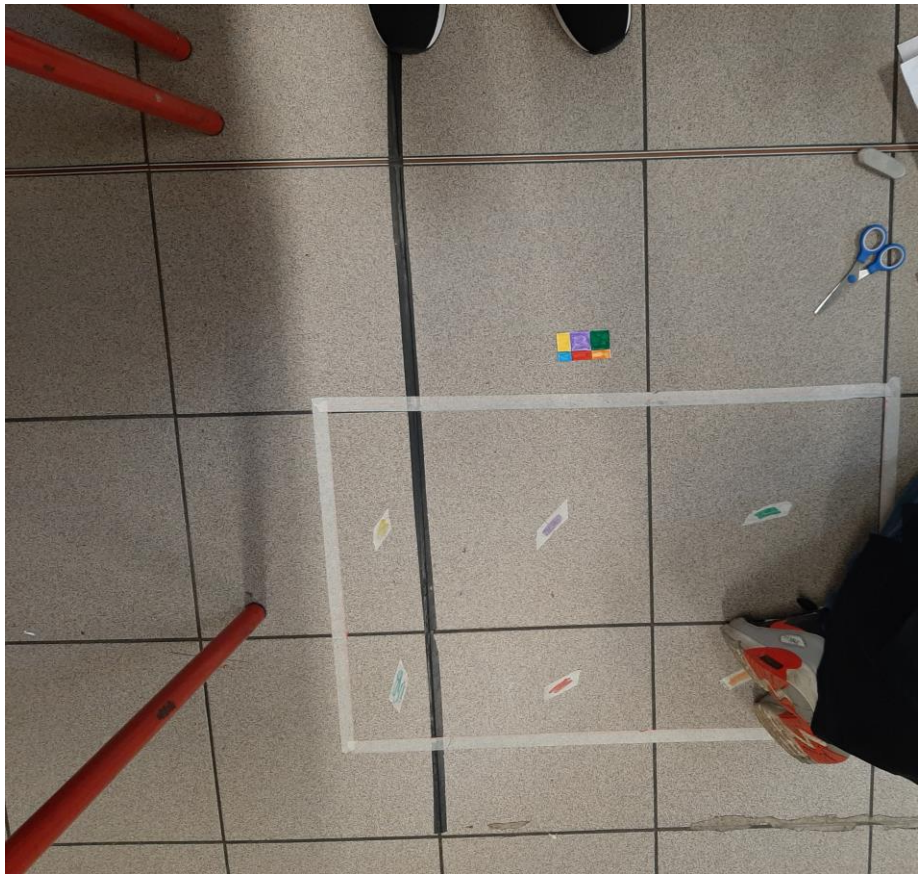

- Attività di riduzione dei banchi per la realizzazione dei modellini dei banchi per il plastico dell’aula

Preparazione della pianta dell’aula

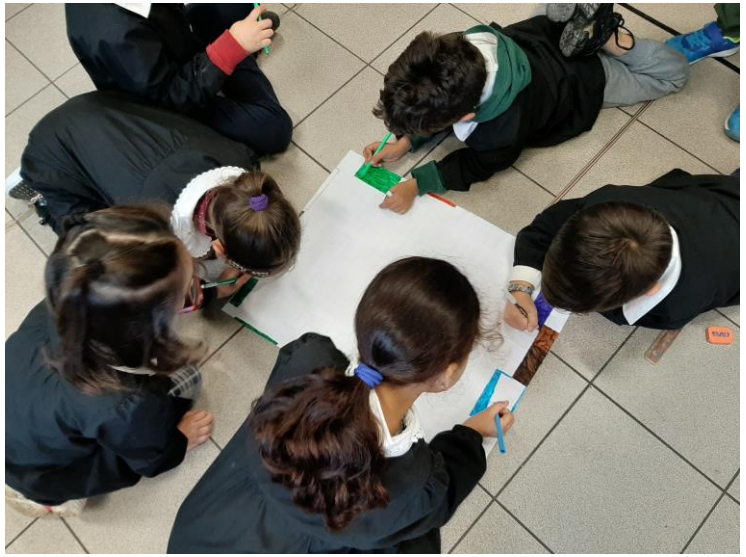

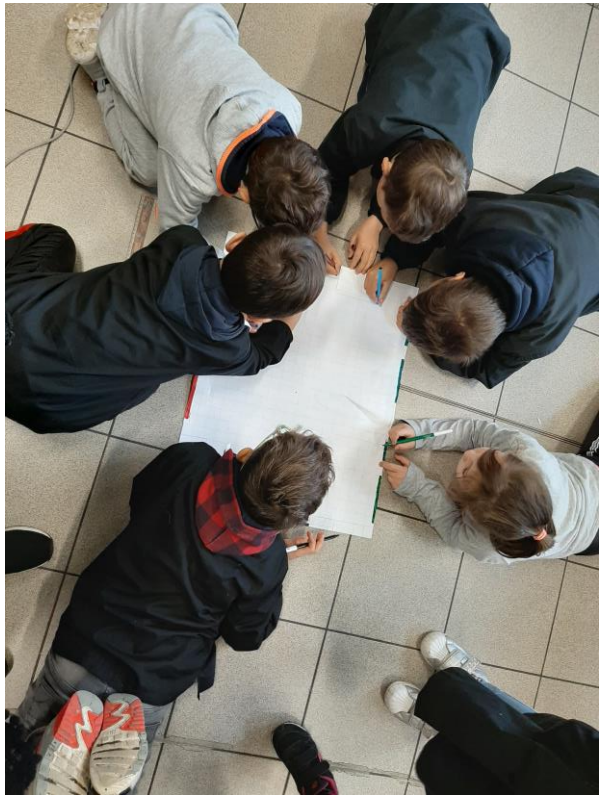

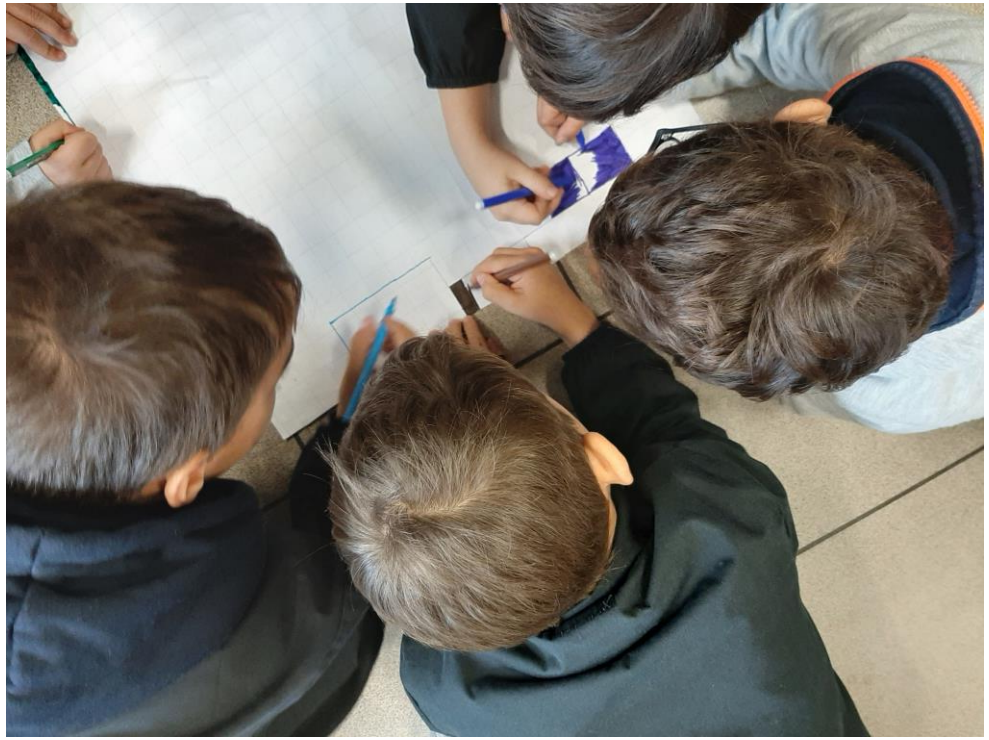

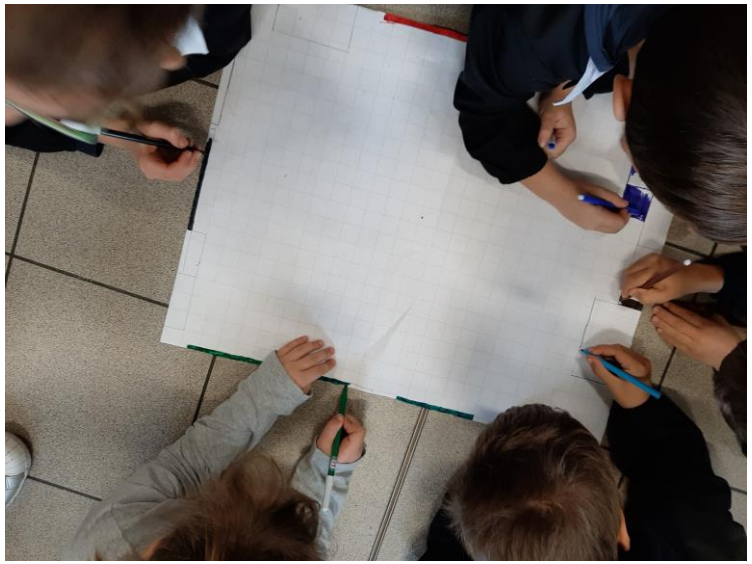

Plastico e pianta dell’aula classe IIA

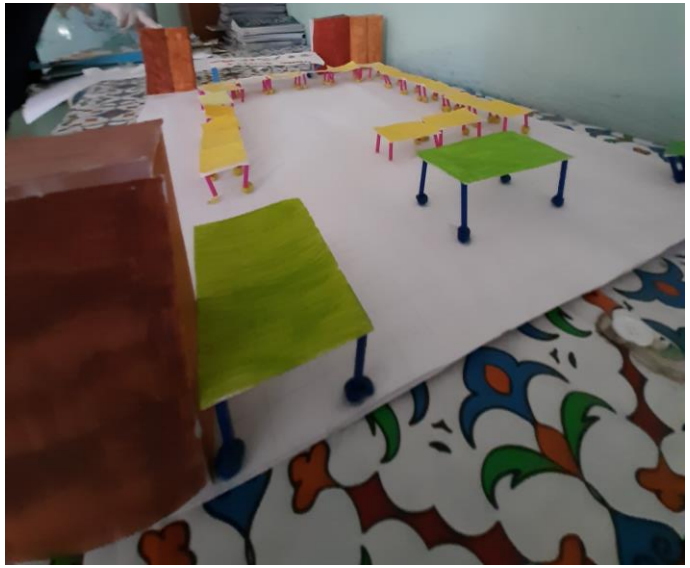

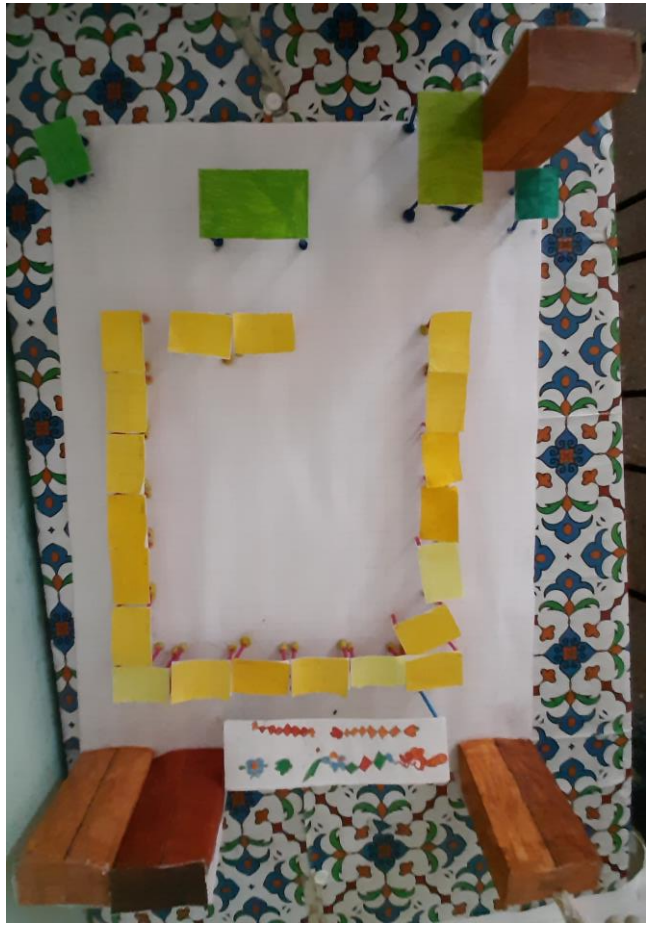

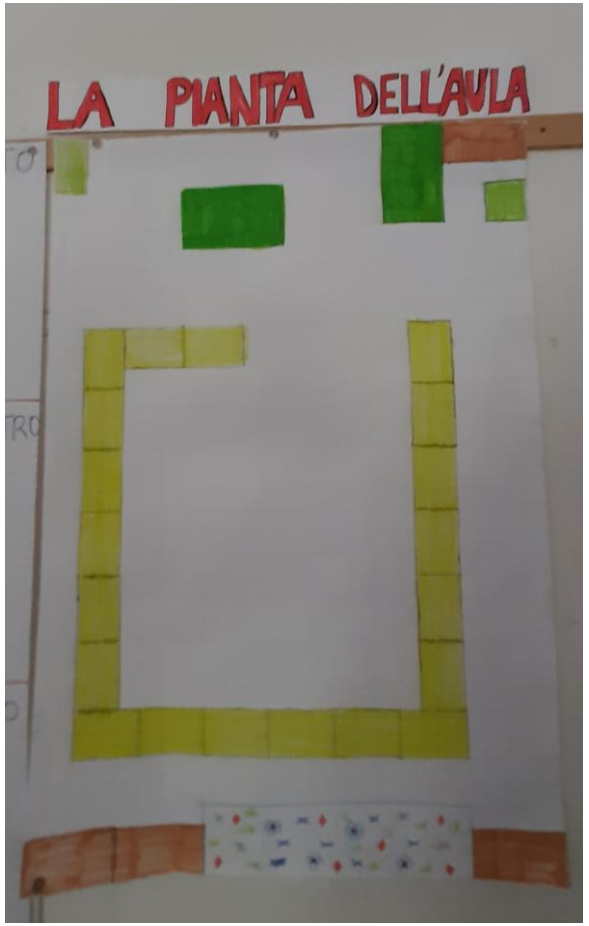

Plastico e pianta dell’aula classe IIB

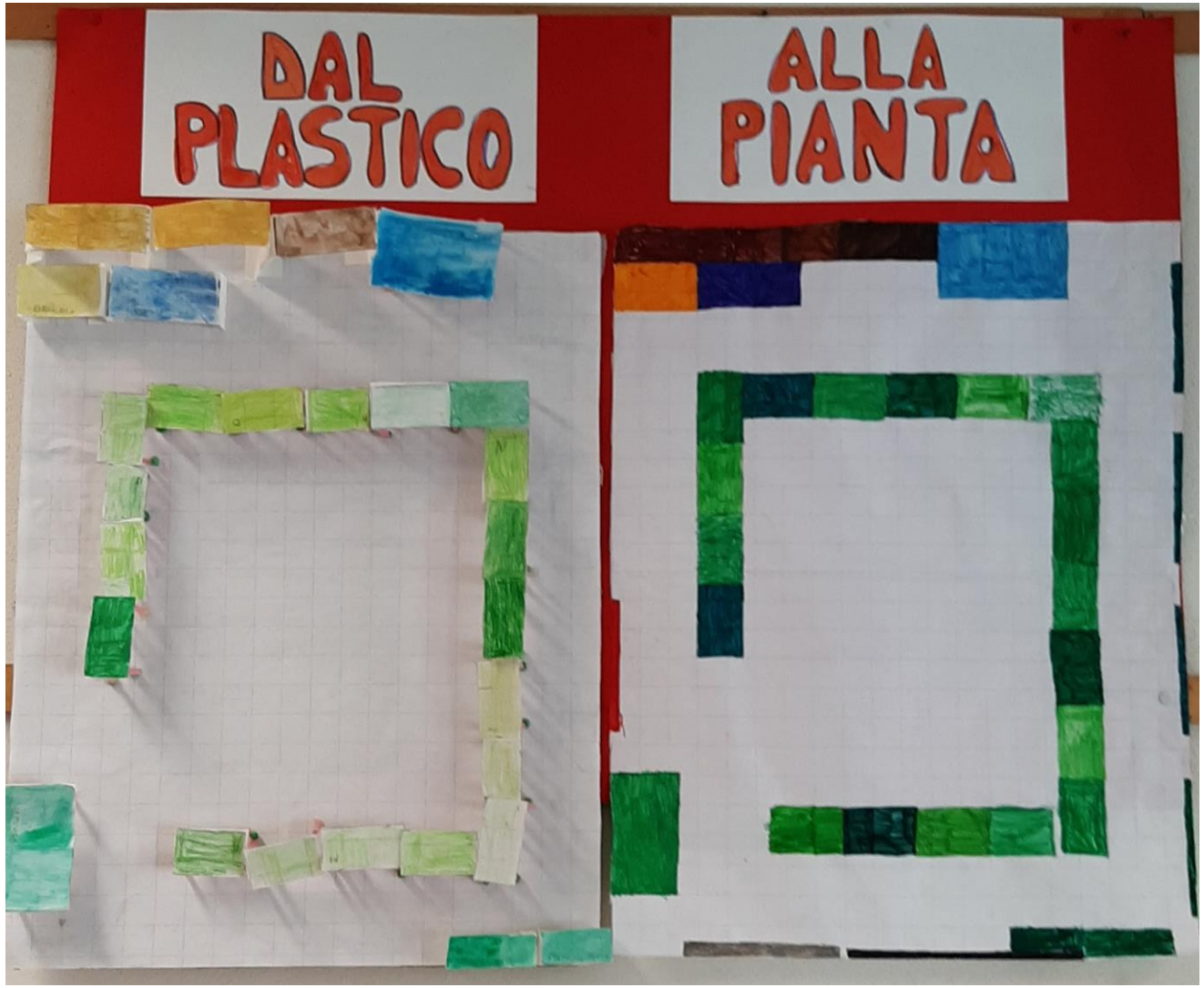

La pianta e legenda dell’aula sul quaderno coi quadretti da 1 cm

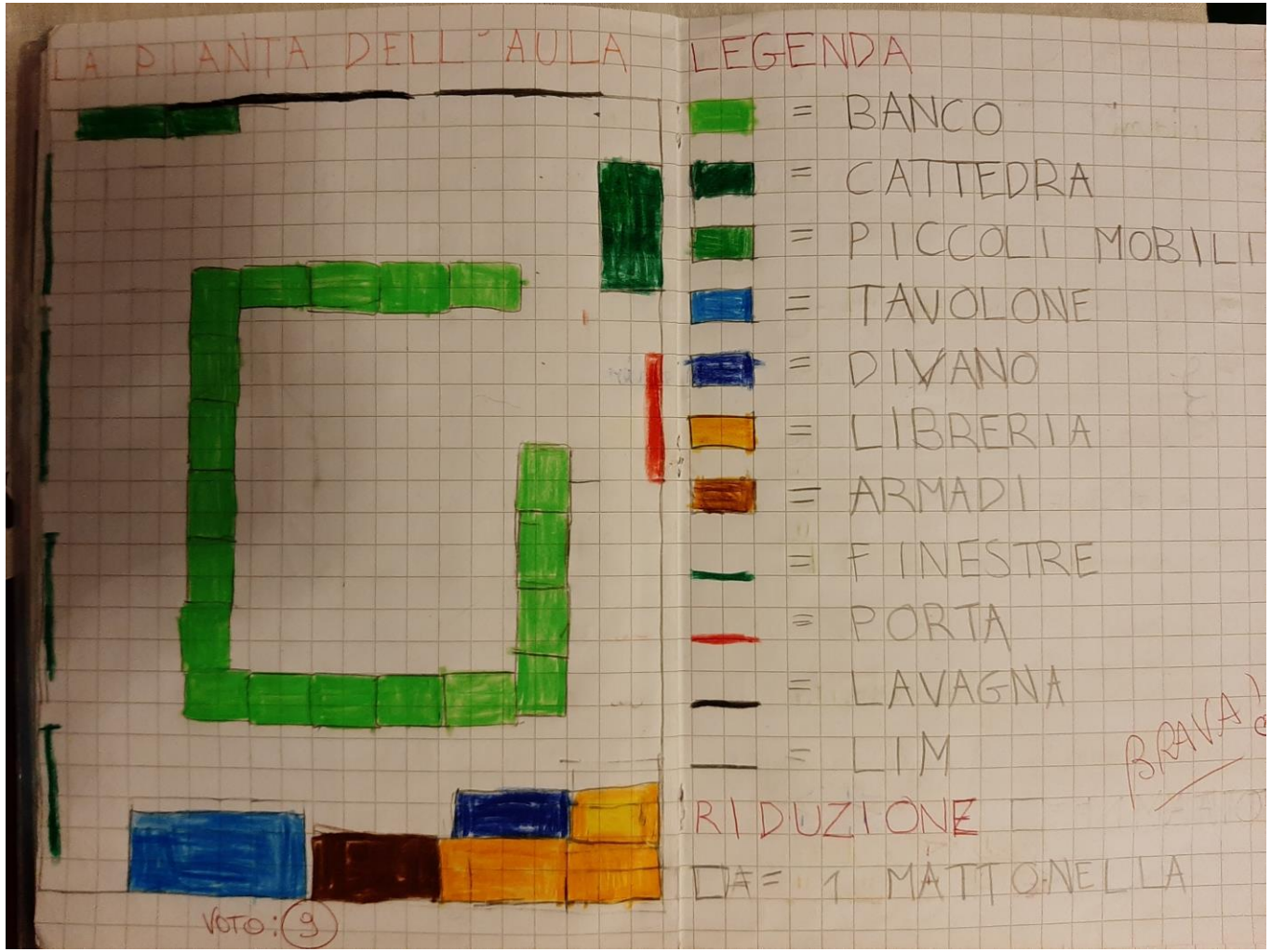

La pianta dell’aula sul quaderno coi quadretti da 0,5 cm

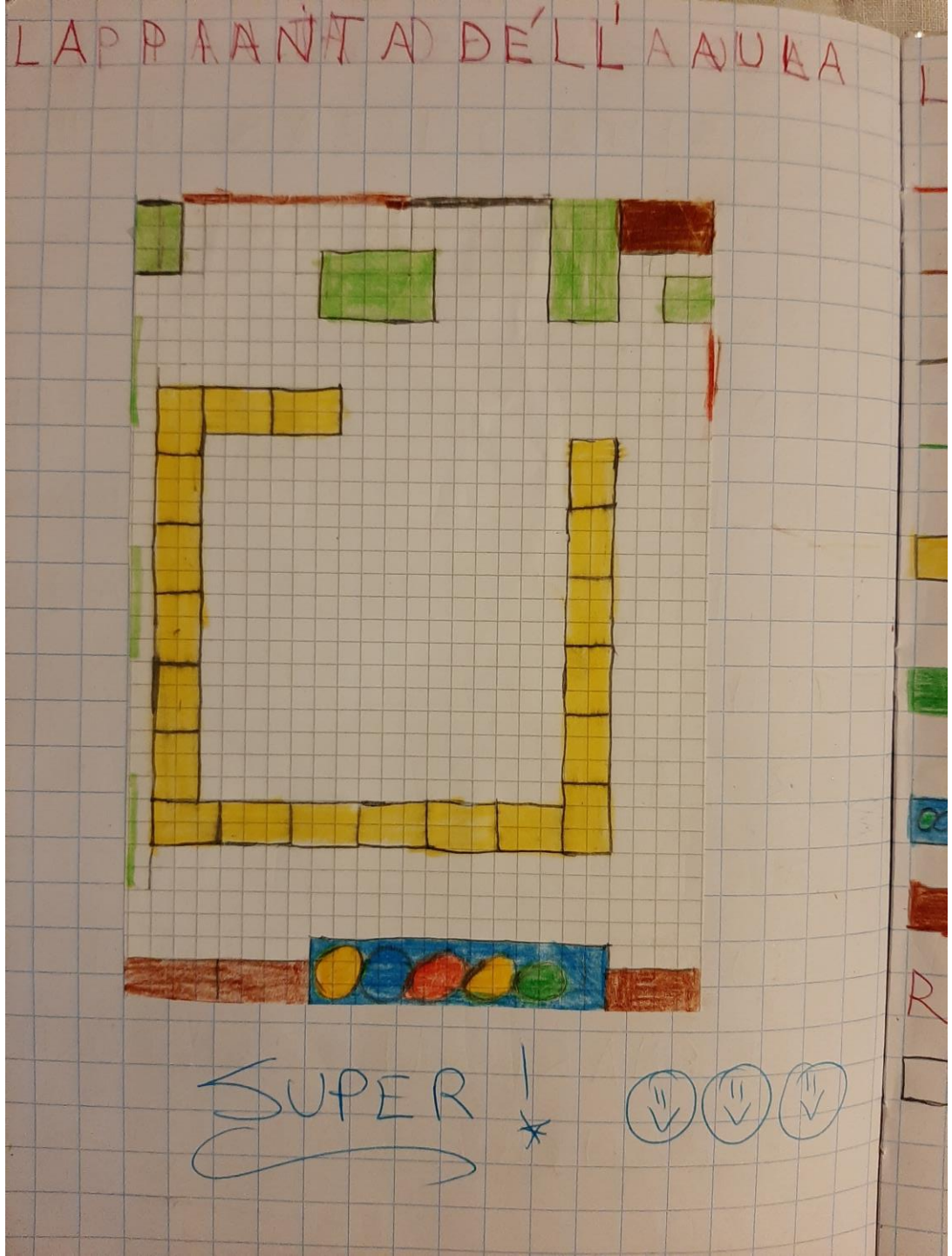

Pianta e legenda del primo piano della scuola

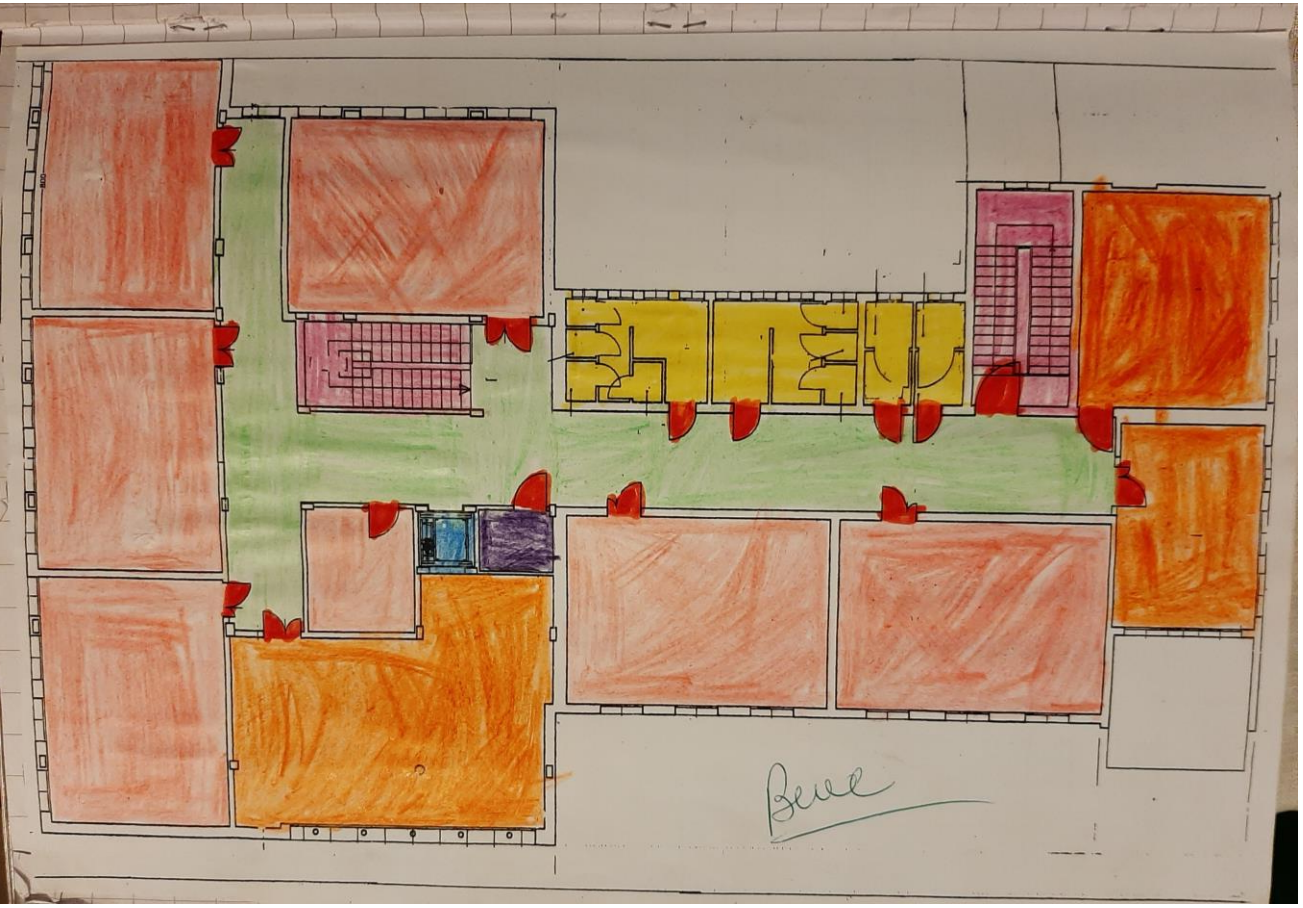

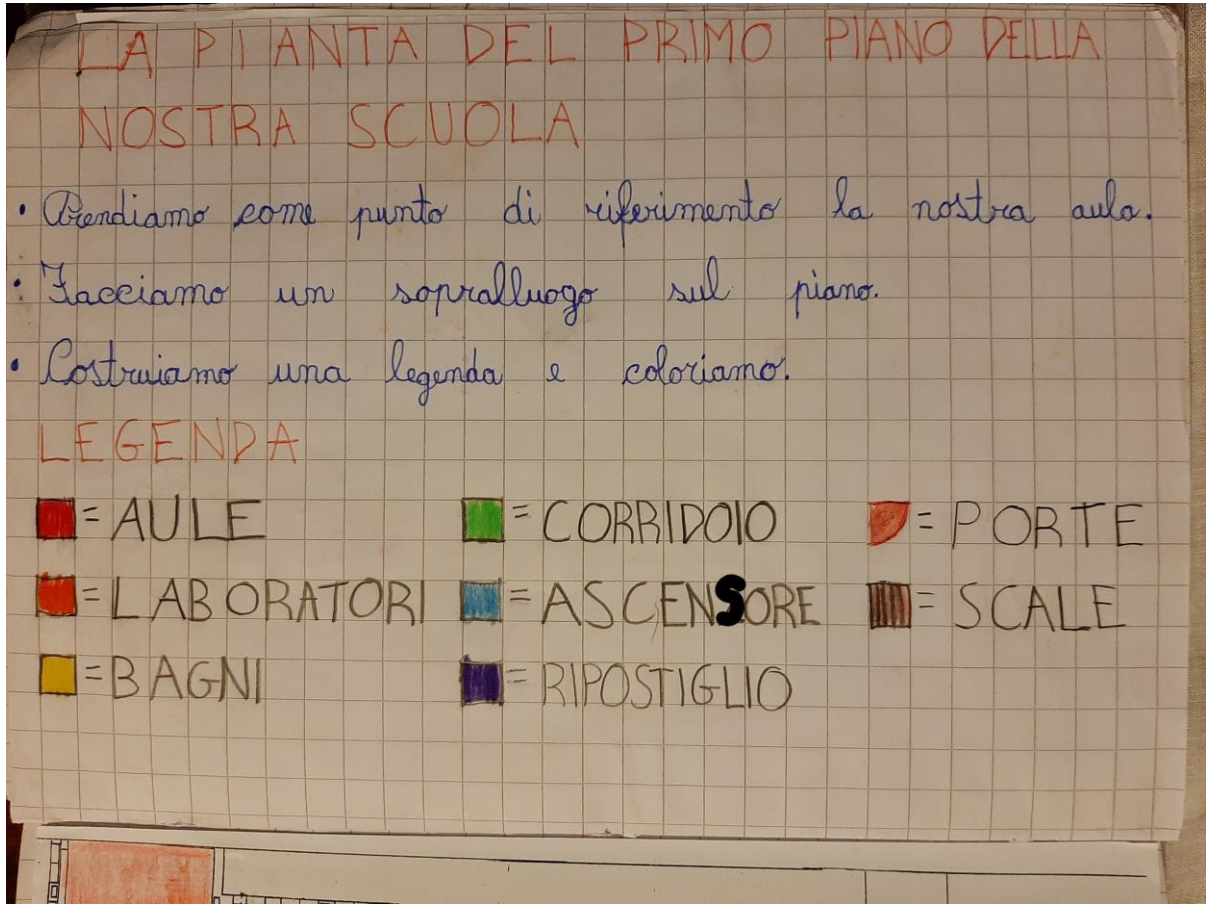

Gioco di orientamento a coppie

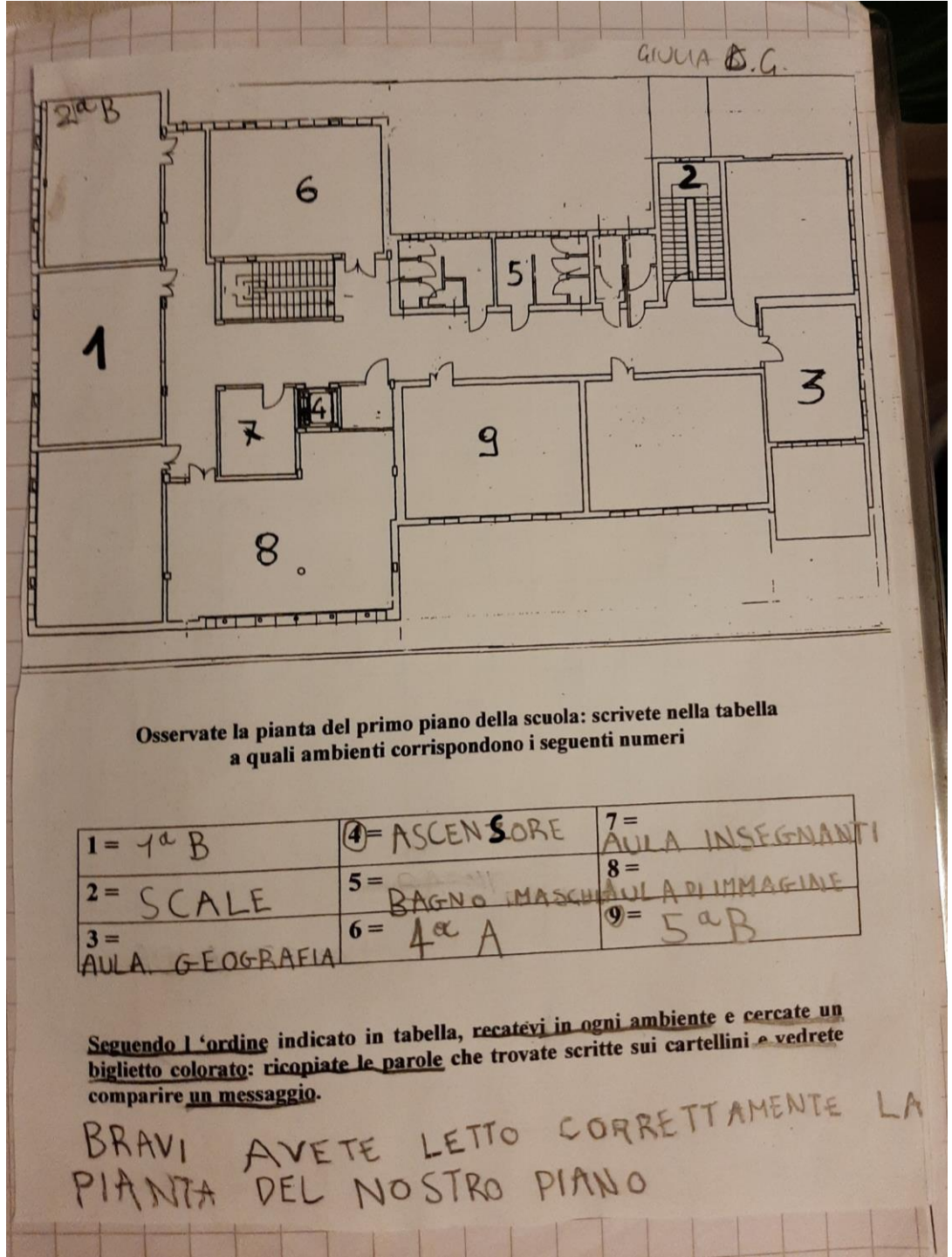

Osservate la pianta del primo piano della scuola: scrivete nella tabella a quali ambienti corrispondono i seguenti numeri

1 = 1ª B	4 = ASCENSORE	7 = AULA INSEGNANTI
2 = SCALE	5 = BAGNO MASCHI	8 = AULA DI IMMAGINE
3 = AULA GEOGRAFIA	6 = 4ª A	9 = 5ª B

Seguendo l 'ordine indicato in tabella, recatevi in ogni ambiente e cercate un biglietto colorato: ricopiate le parole che trovate scritte sui cartellini e vedrete comparire un messaggio.

BRAVI AVETE LETTO CORRETTAMENTE LA PIANTA DEL NOSTRO PIANO

DaD
Descrivi il percorso casa scuola mettendo in evidenza i punti di riferimento.

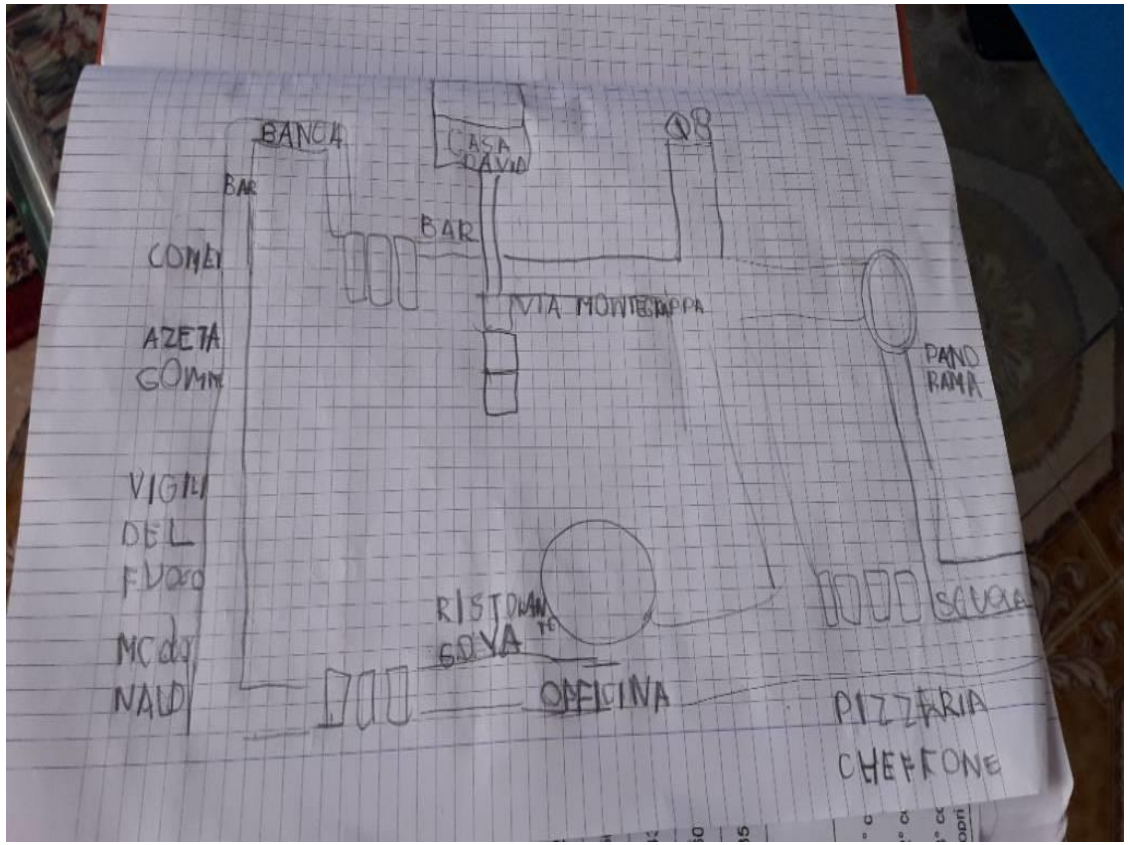

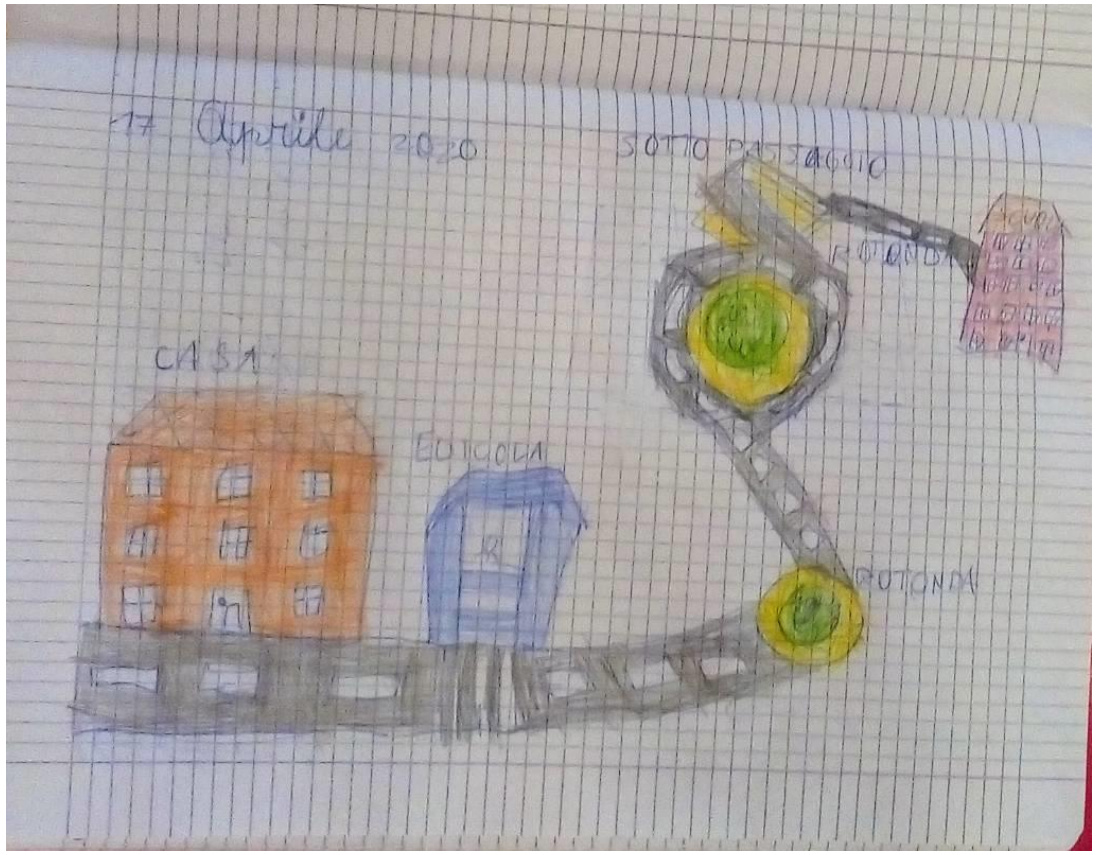

18 Aprile 2020

Punti di riferimento

Esco da casa in via Lucania e la percorro tutta.
Quando arrivo alla falegnameria, giro a sinistra, in via Piemonte
Arrivata all'incrocio con via Platrici in piano giro a destra, arrivo alla prima rotonda prosegno dritto, supero la COMET e continuo fino alla rotonda del K M
MCDONALD prosegno dritto fino all'incrocio con via
Quattro ponti la percorro tutta e sono arrivata a casa

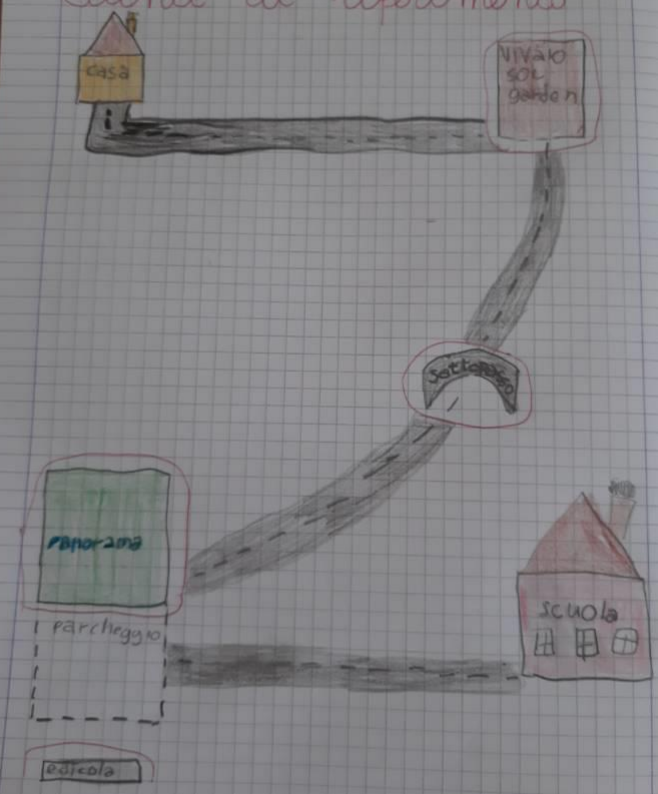

17 Aprile

Punti di riferimento

Completa la pianta del primo piano della scuola

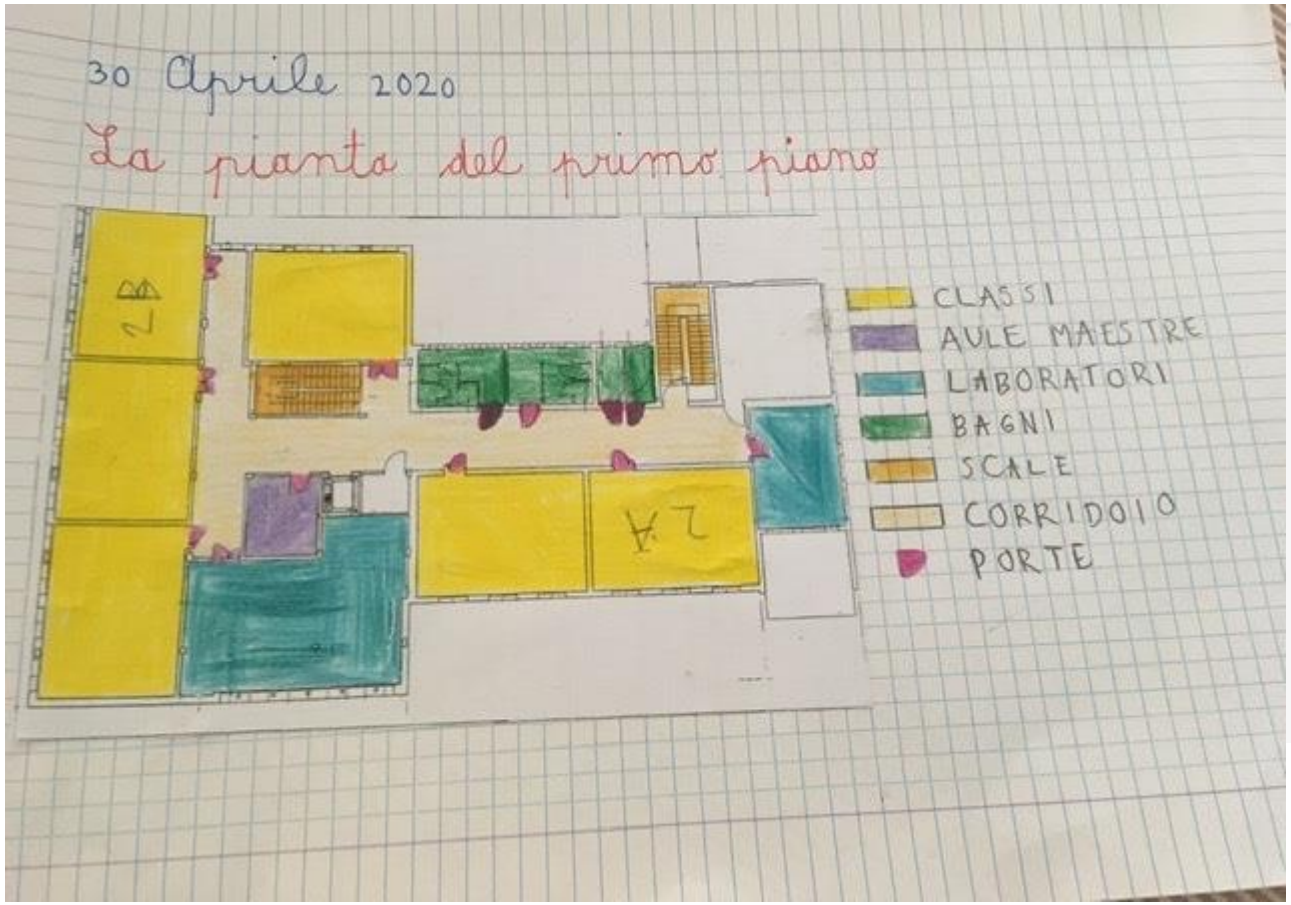

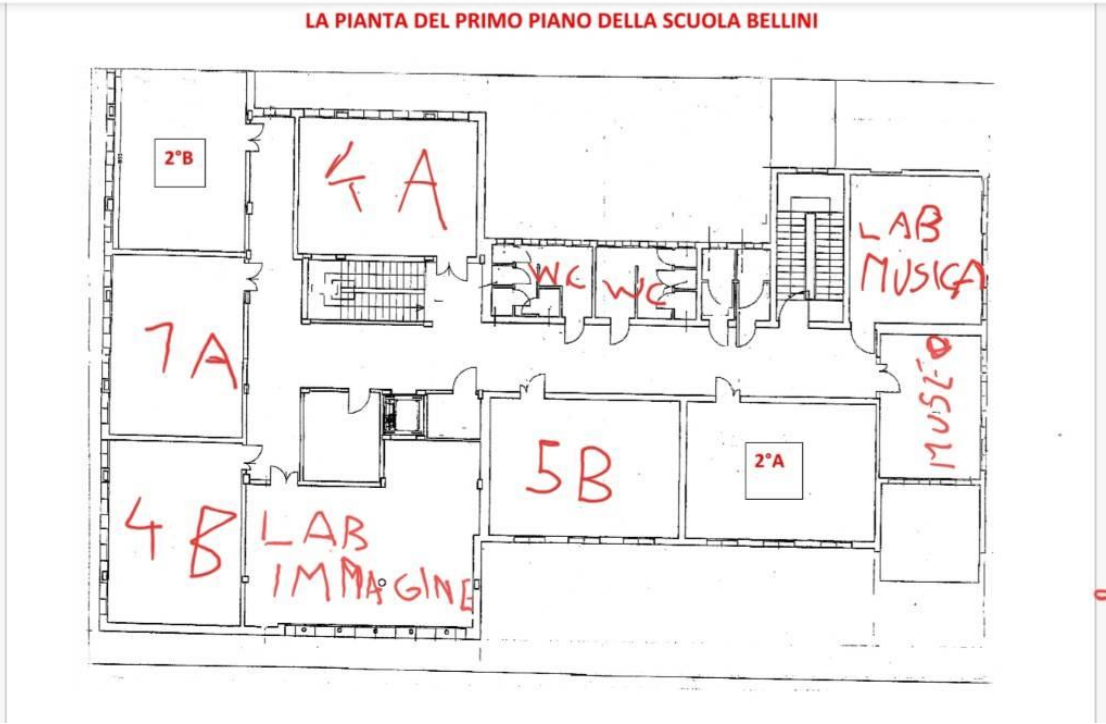

Non avevano a casa il quaderno di geografia quindi hanno rifatto la pianta a casa in base a quello che avevano fissato in presenza.

Traccia il percorso descritto dalla maestra

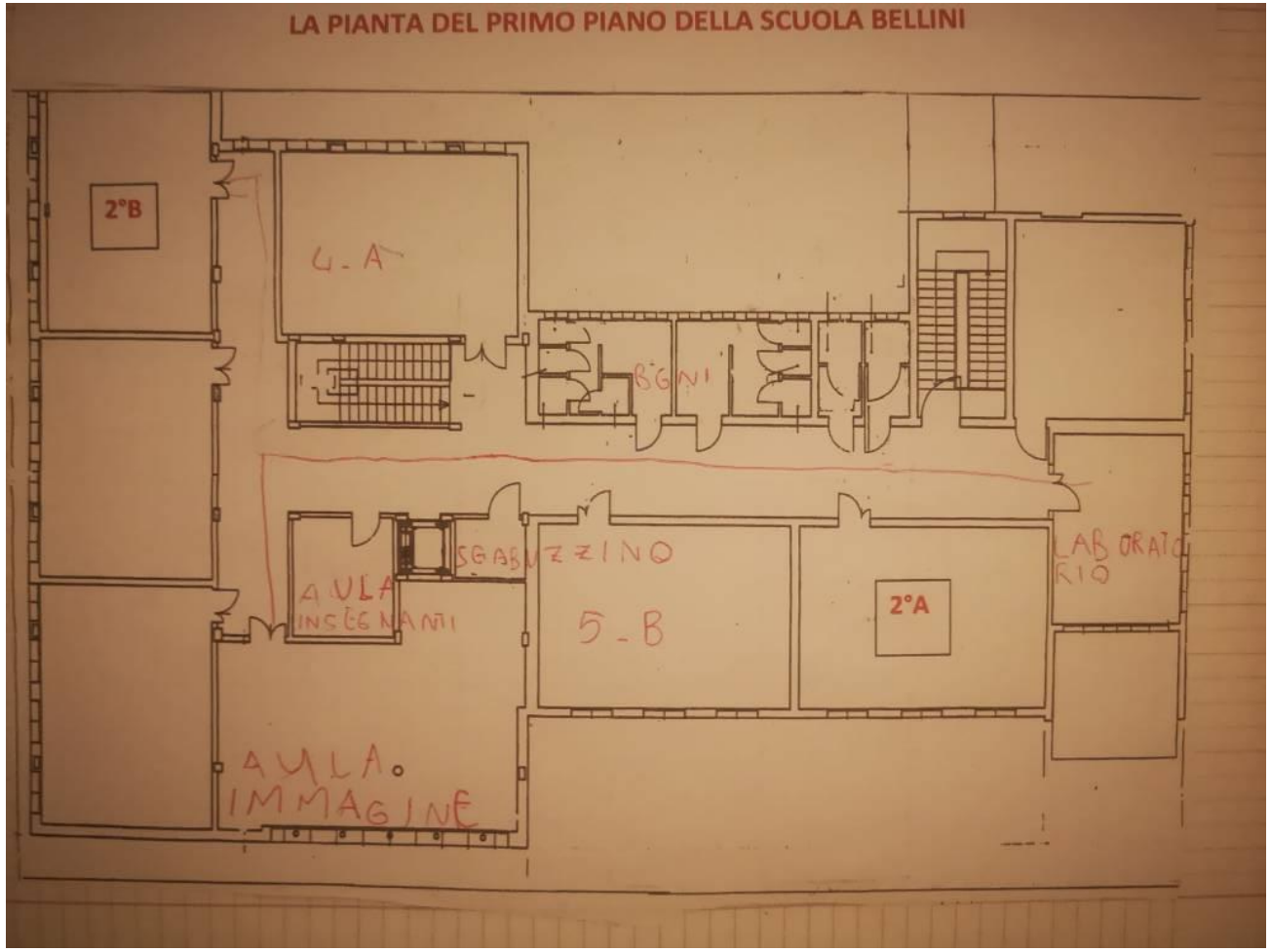

Ora tocca a te!
Descrivi il percorso che compi per raggiungere la IIA

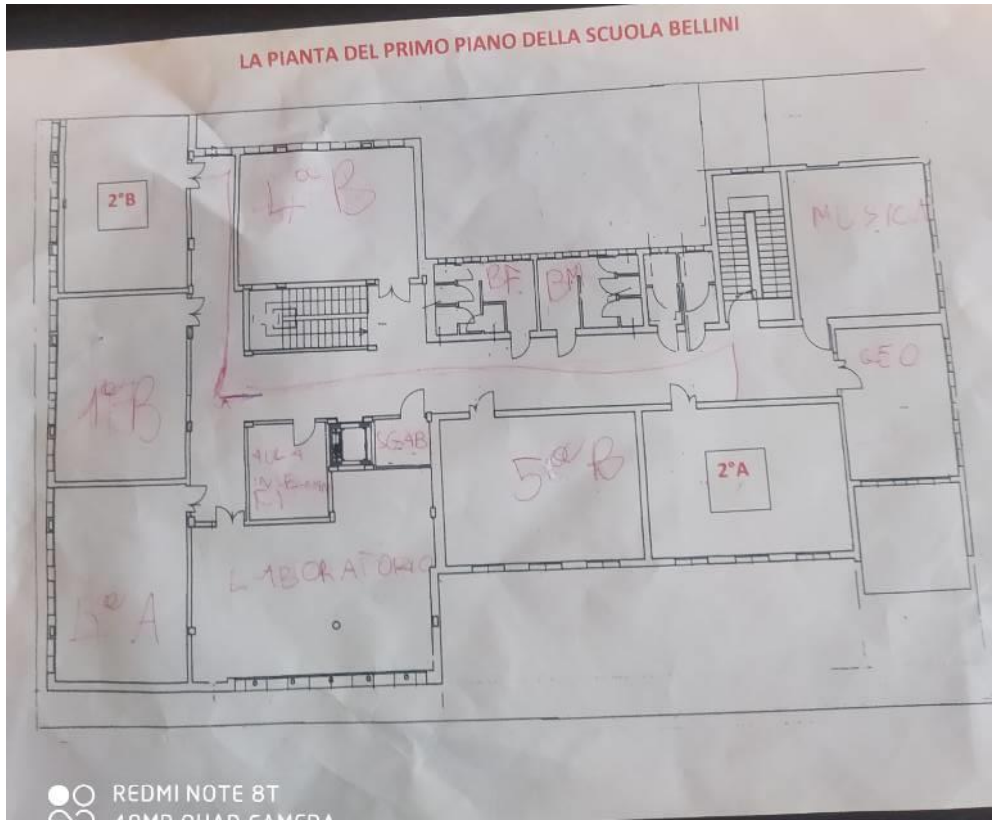

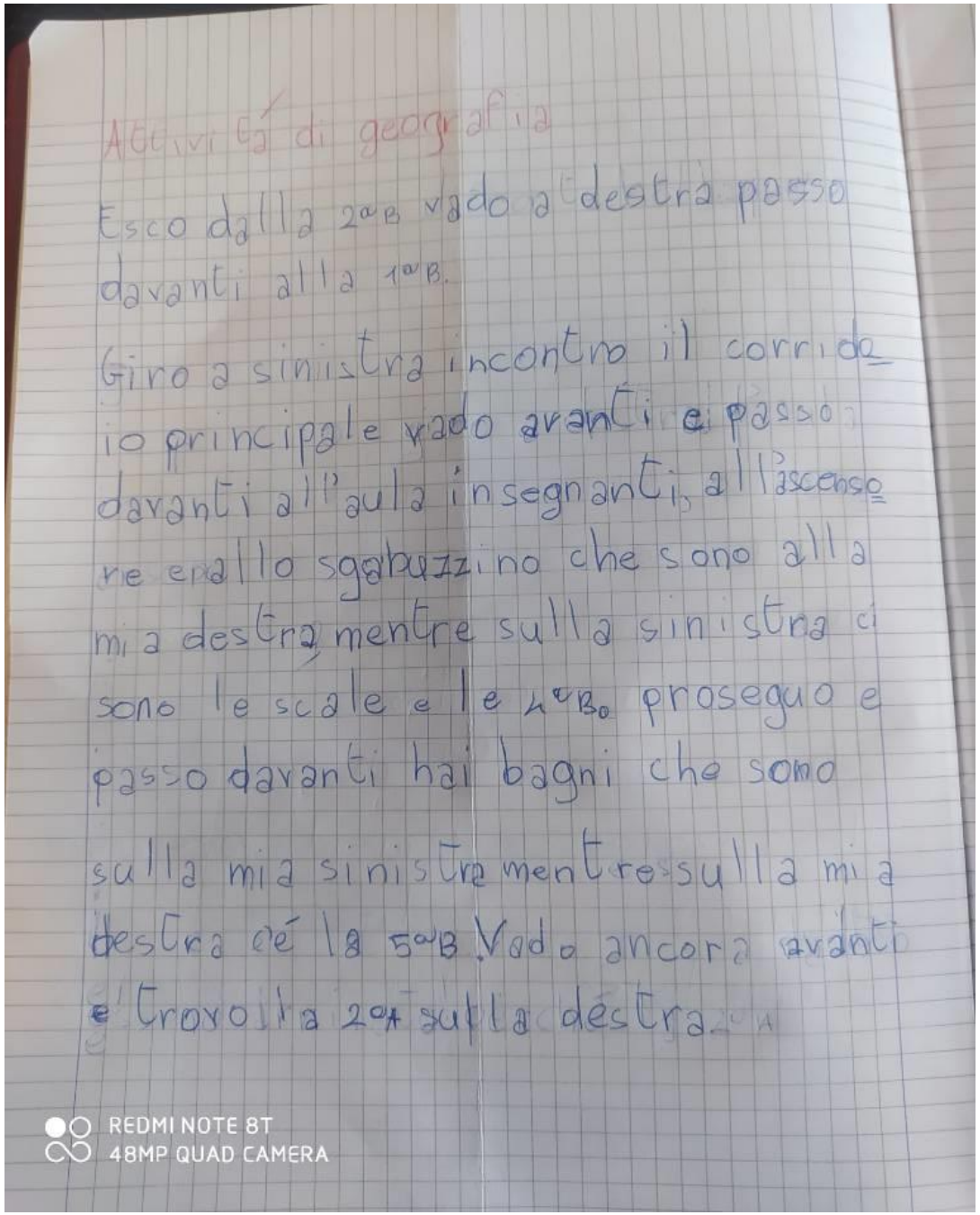

Attività di geografia

Esco dalla 2ªB vado a destra passo davanti alla 1ªB.

Giro a sinistra incontro il corridoio principale vado avanti e passo davanti all'aula insegnanti, all'ascensore e allo sgabuzzino che sono alla mia destra mentre sulla sinistra ci sono le scale e le 4ªB. proseguo e passo davanti hai bagni che sono sulla mia sinistra mentre sulla mia destra c'è la 5ªB Vado ancora avanti e trovo la 2ªA sulla destra.

REDMI NOTE 8T
48MP QUAD CAMERA

Descrivo il percorso per andare dalla 2B alla 2.A

- Esco dalla mia classe.
- Passo davanti 1B
- Proseguo dritto e quando incontro il corridoio giro a sinistra.
- Vado avanti e passo davanti all'aula insegnanti, all'ascensore allo sgabuzzino che sono alla mia destra, mentre sulla sinistra ci sono le scale e la 4A.
- Proseguo e passo davanti alla 5B.
- Giro a destra e sono arrivata

2 Maggio 2020

Ora prova da solo e descrivi sul quaderno a quadretti il percorso per andare dalla 2ªB alla 2ªA

Esco dalla mia classe. Giro a destra vado dritto, alla mia destra c'è la 1A, giro a sinistra, sulla mia destra incontro l'aula delle insegnanti, l'ascensore, lo sgabuzzino e alla mia sinistra a sono le scale.

Proseguo e passo davanti alla 5B che si trova alla mia destra, mentre alla mia sinistra ci sono i bagni.

Proseguo ancora un po' avanti e trovo la 2A alla mia destra.